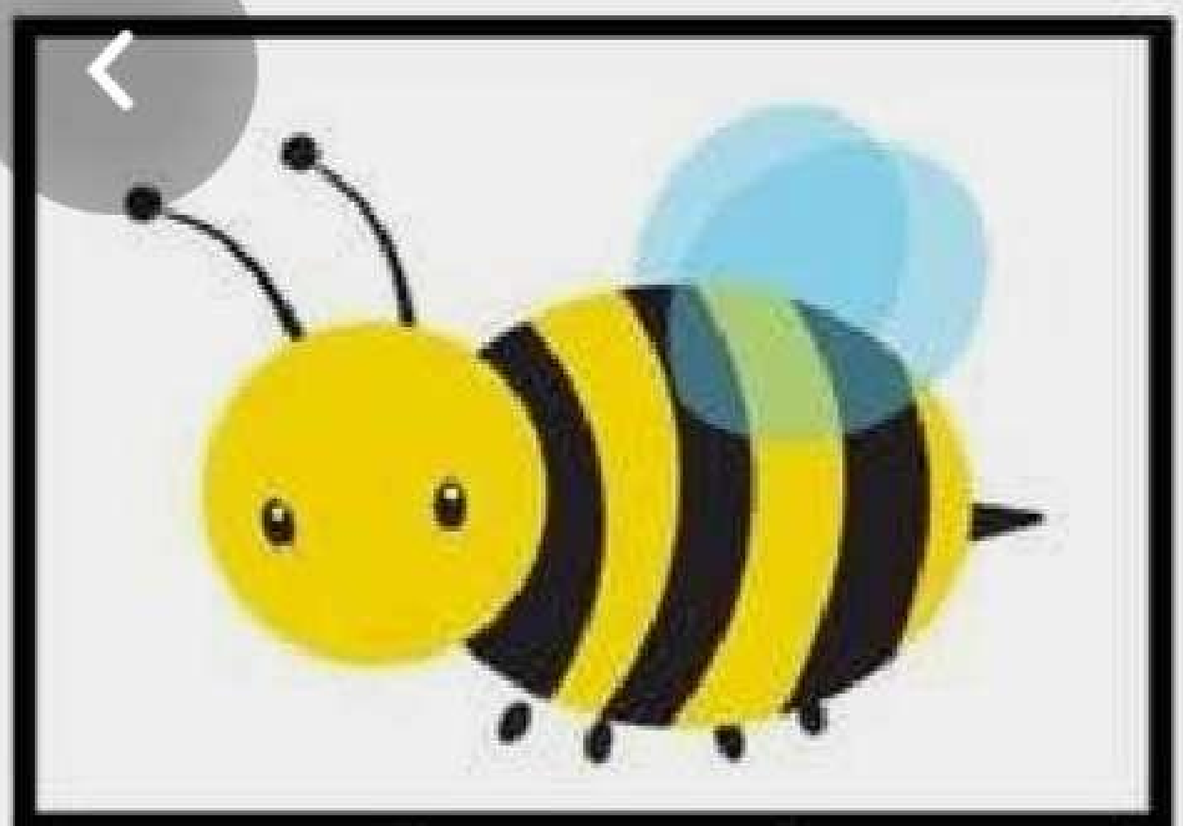

3	5	1

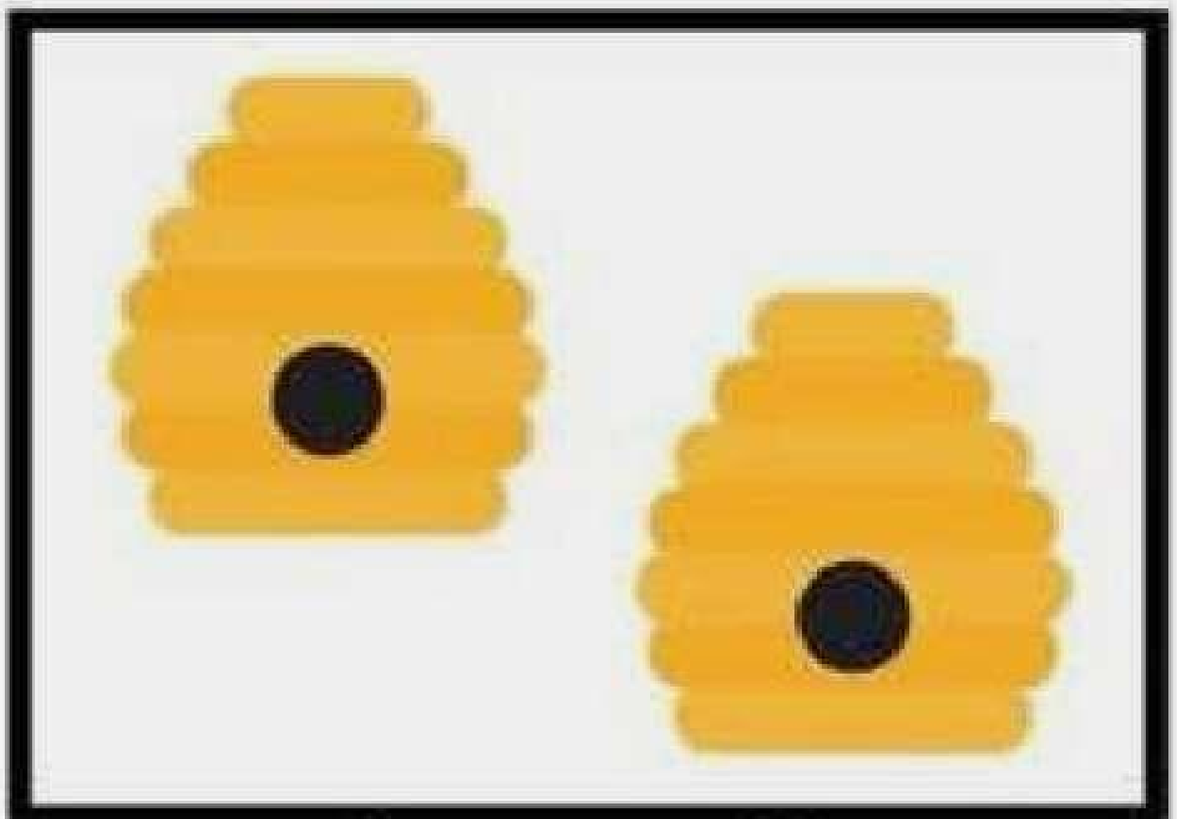

4	6	2

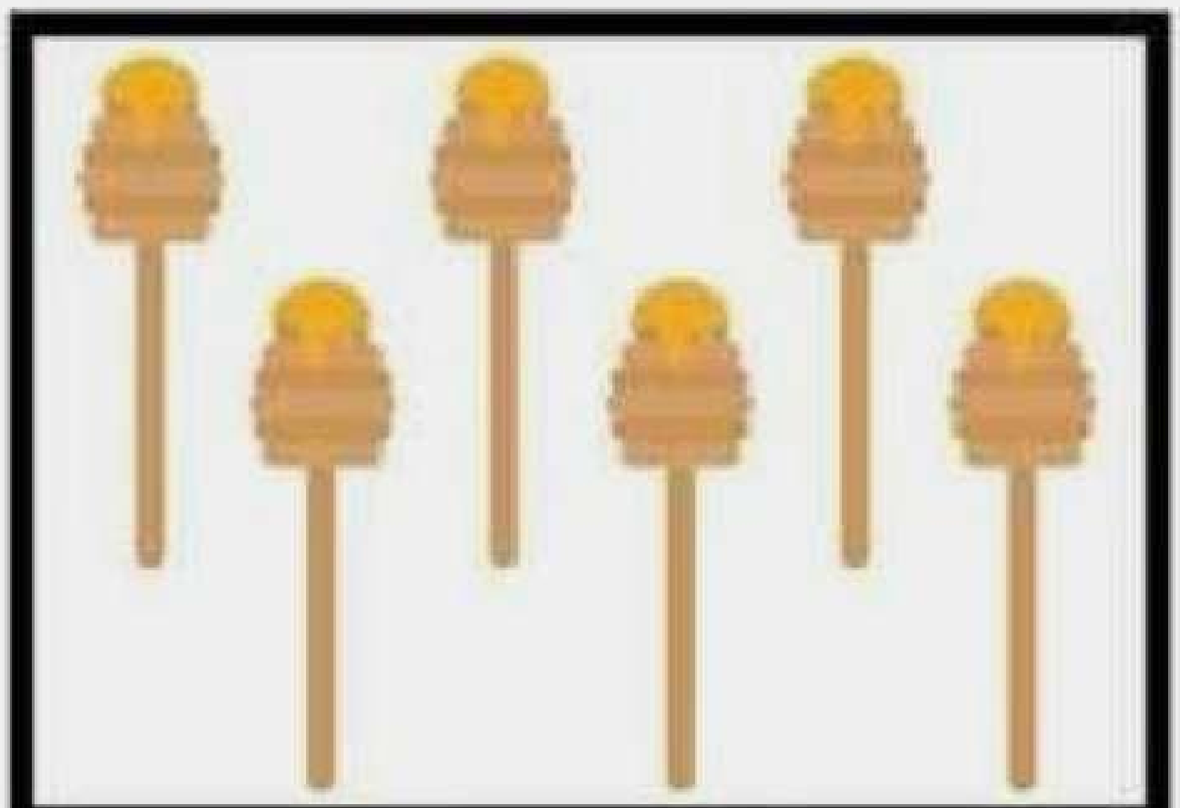

7	9	6

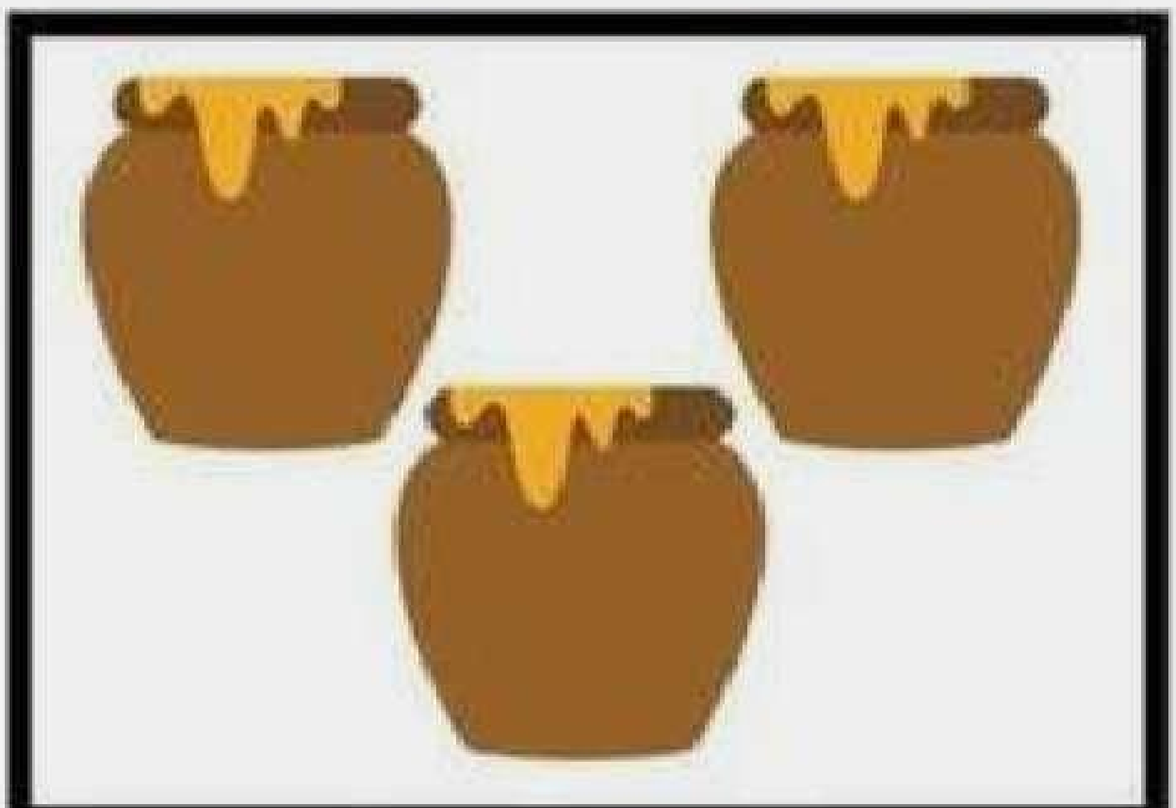

3	1	4

Scanned by TapScanner

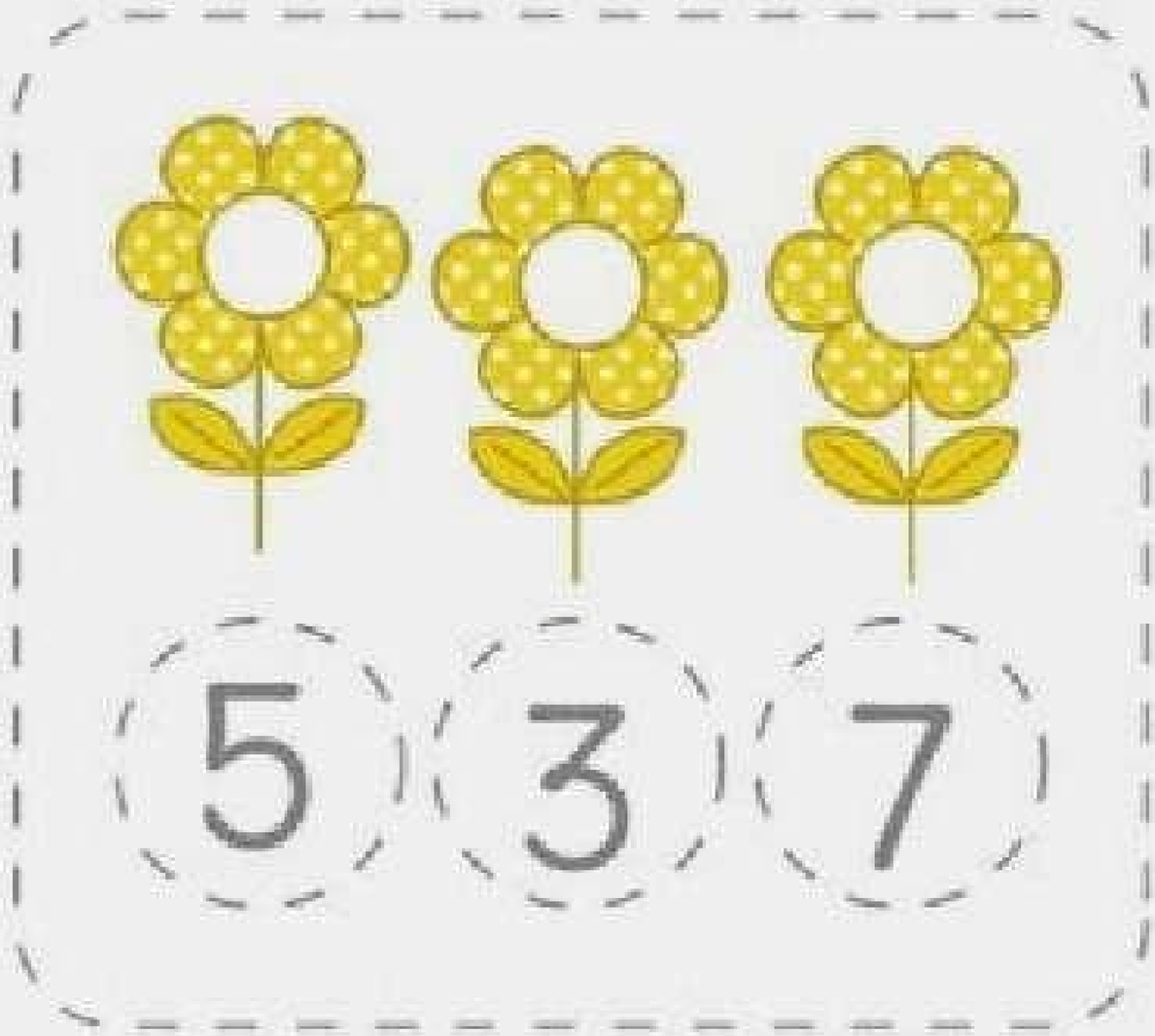

5 3 7

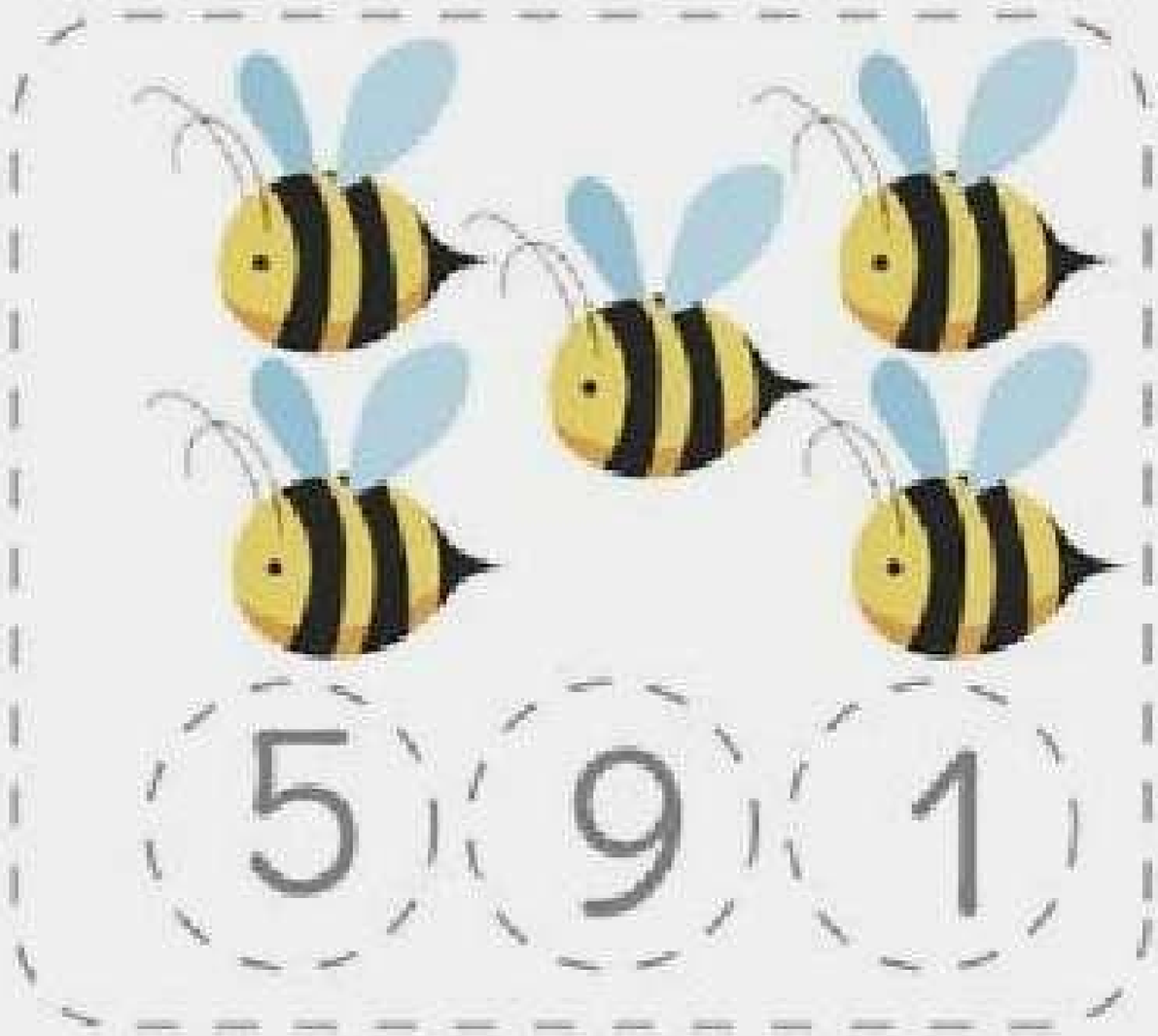

5 9 1

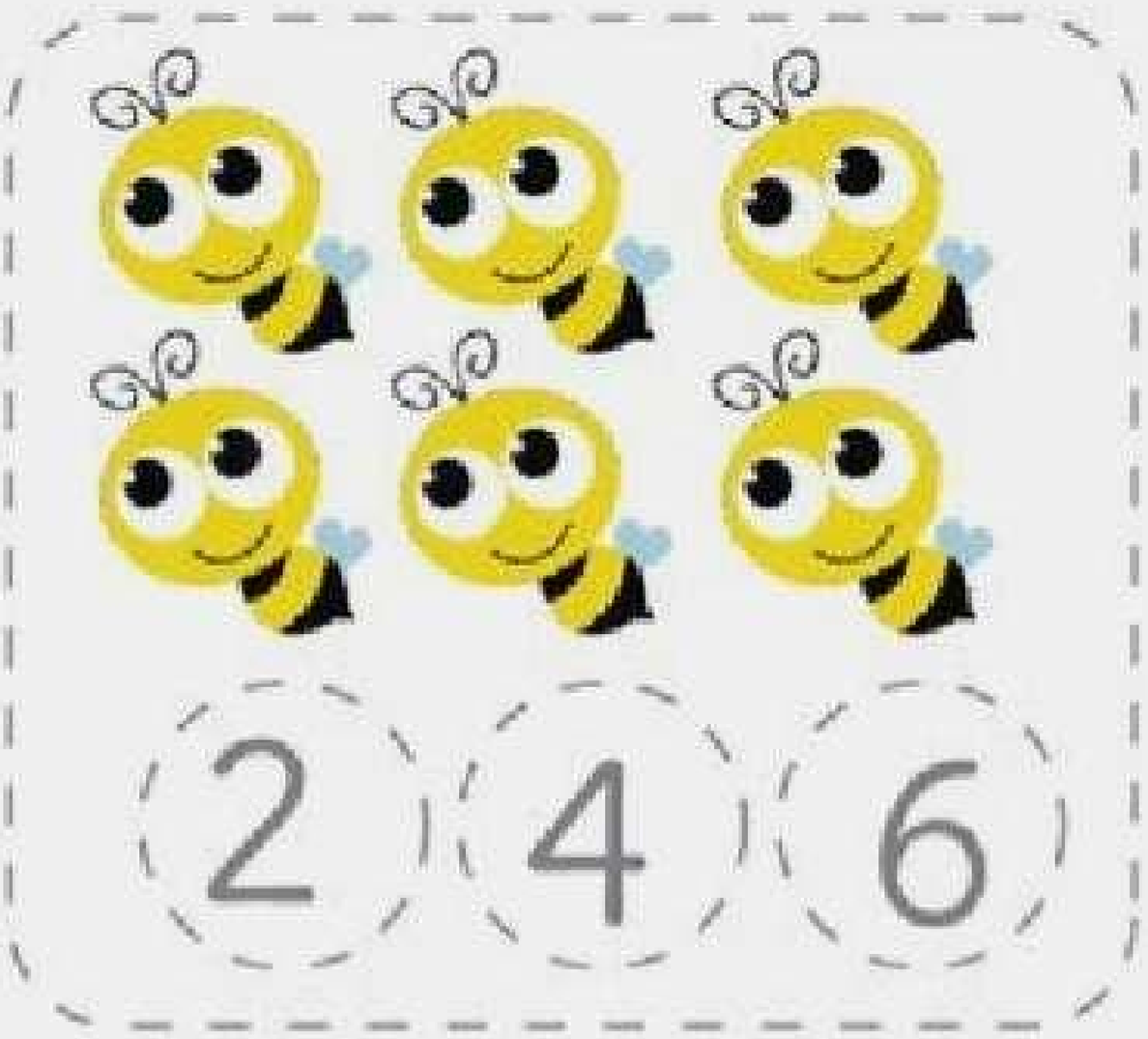

2 4 6

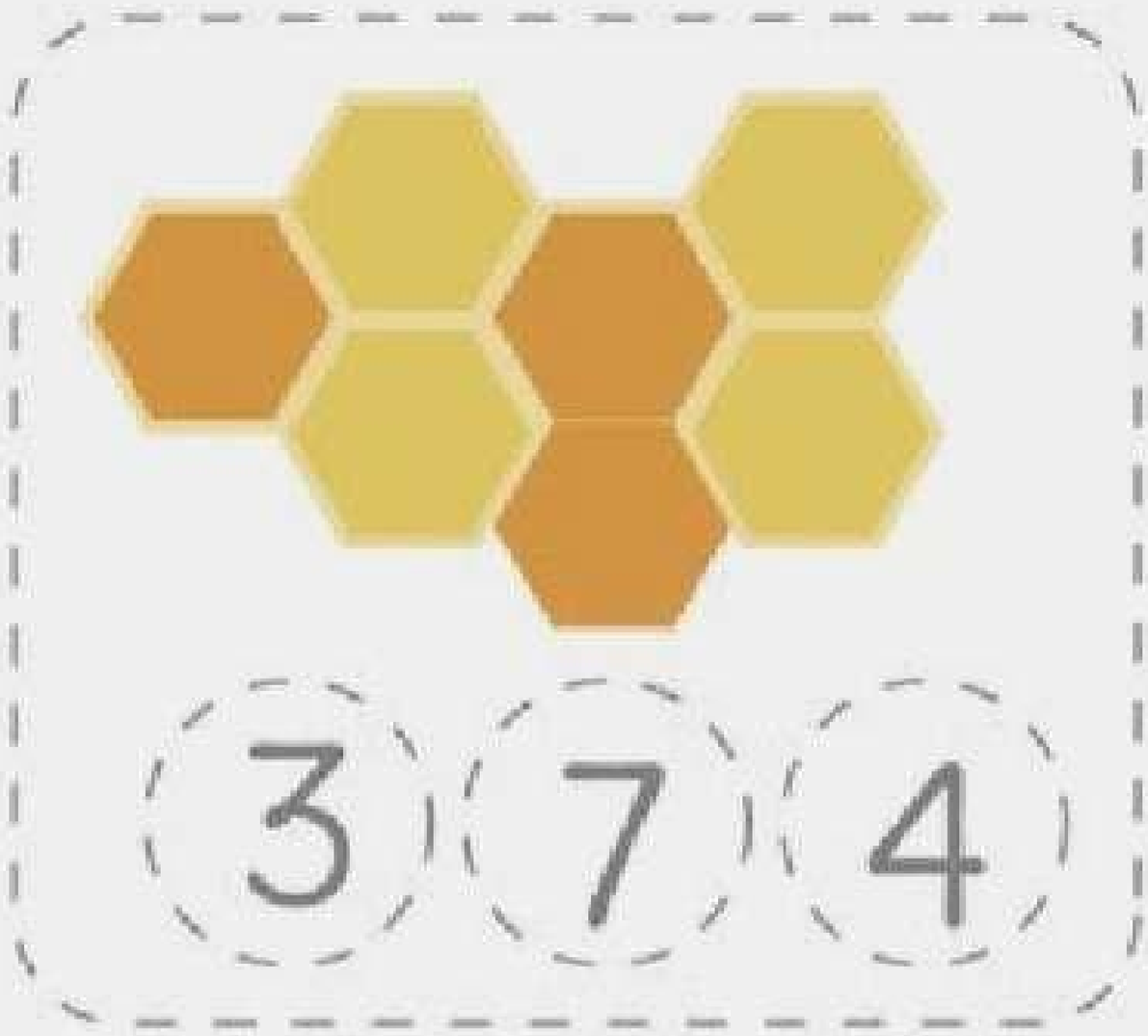

3 7 4

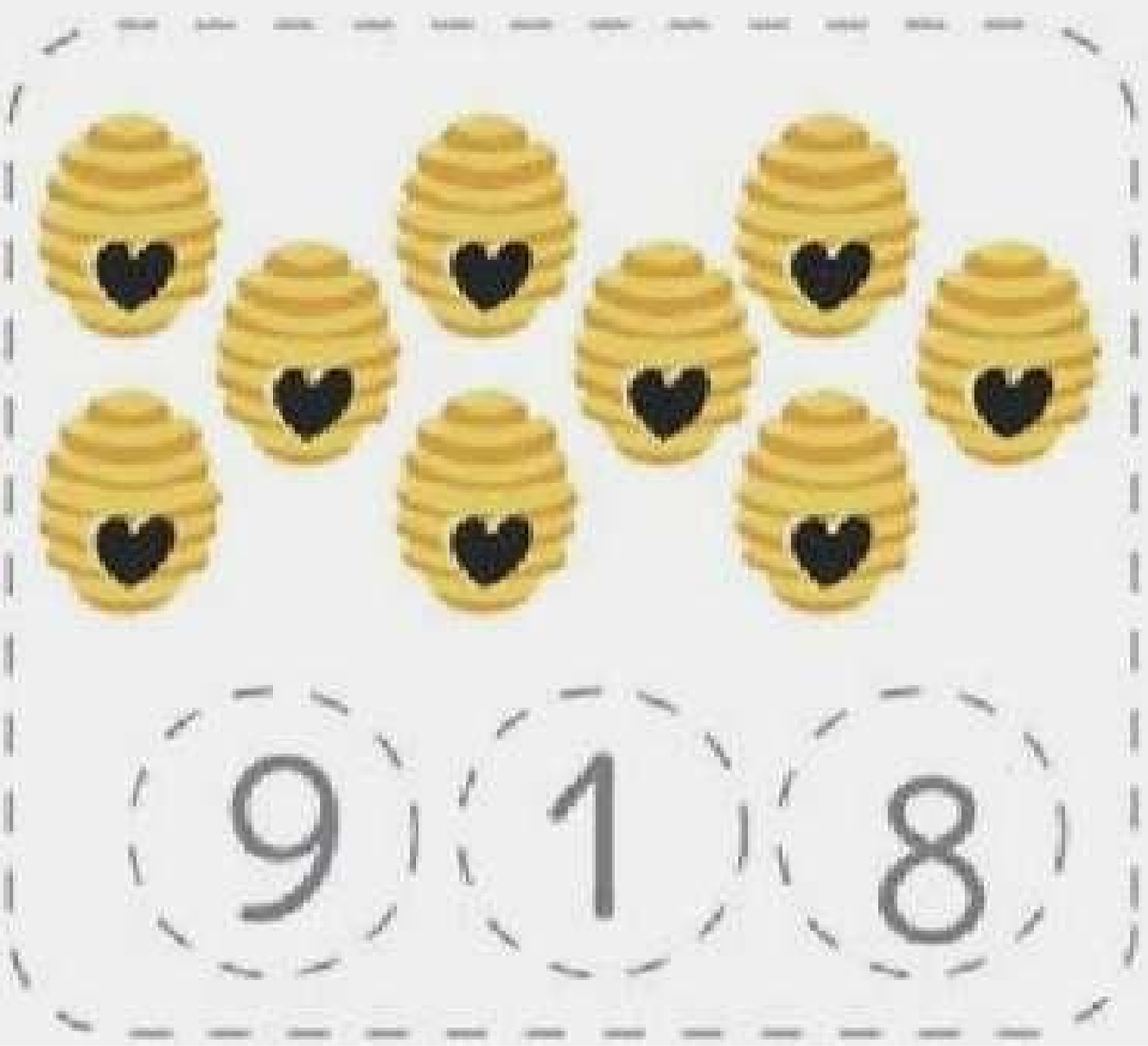

9 1 8

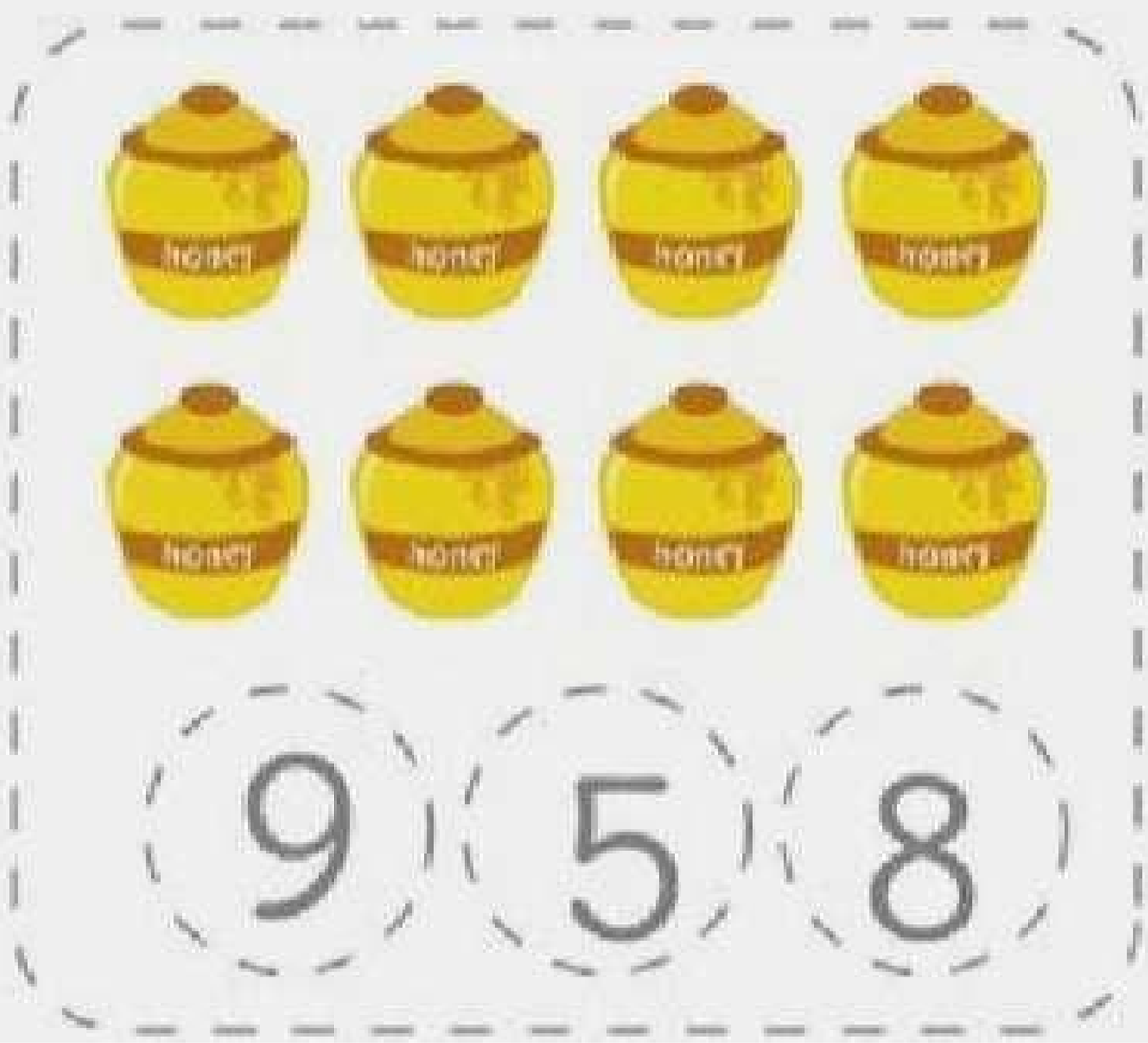

9 5 8

Scanned by TapScanner

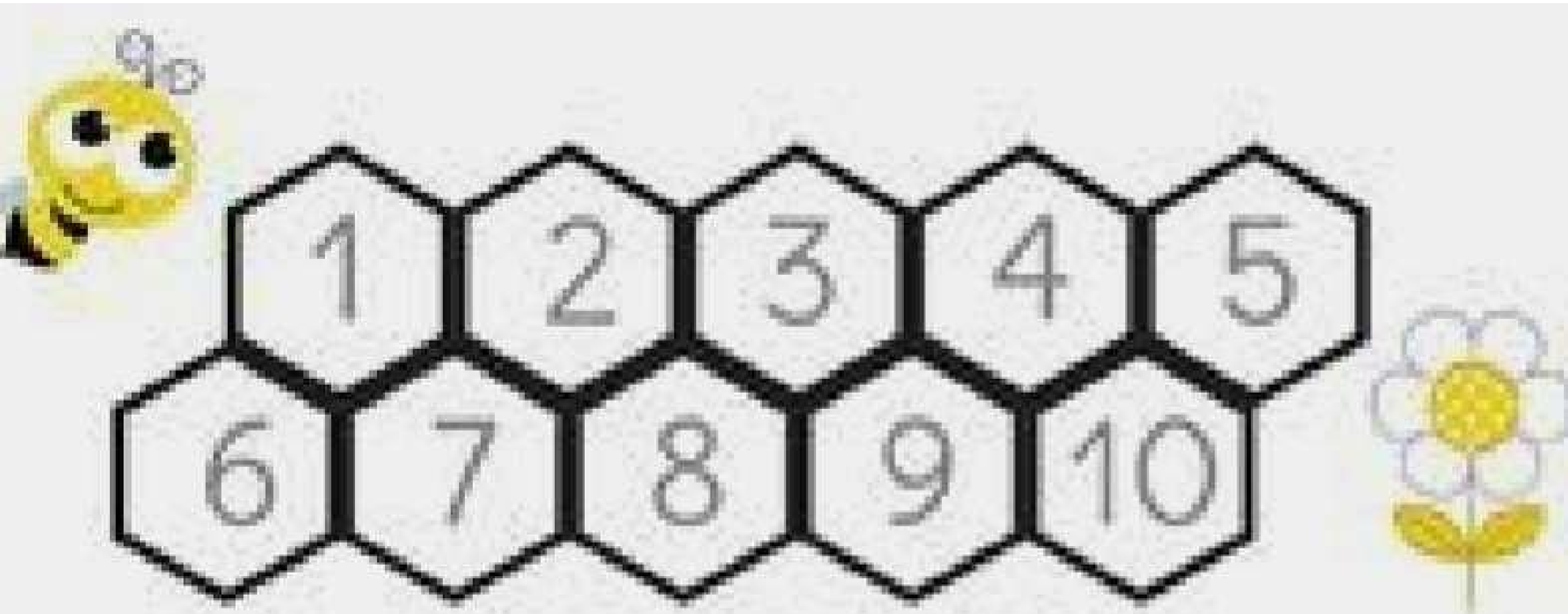

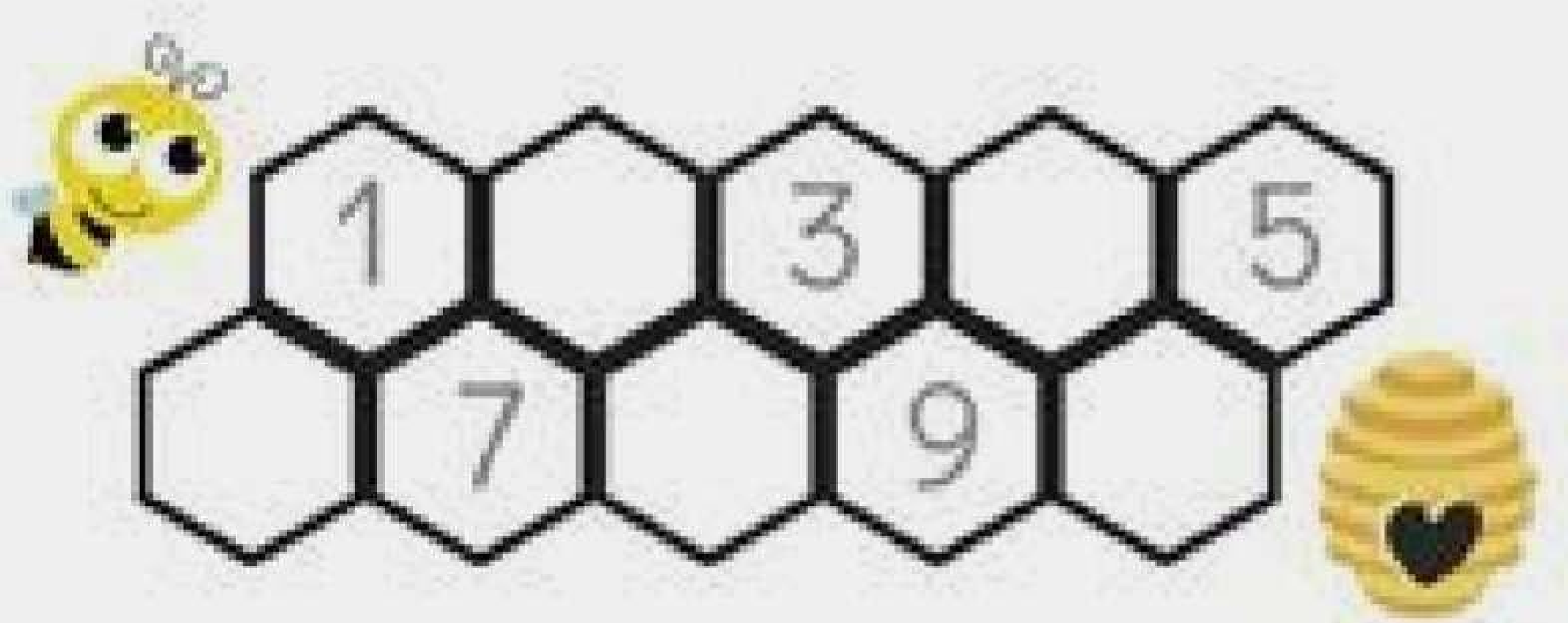

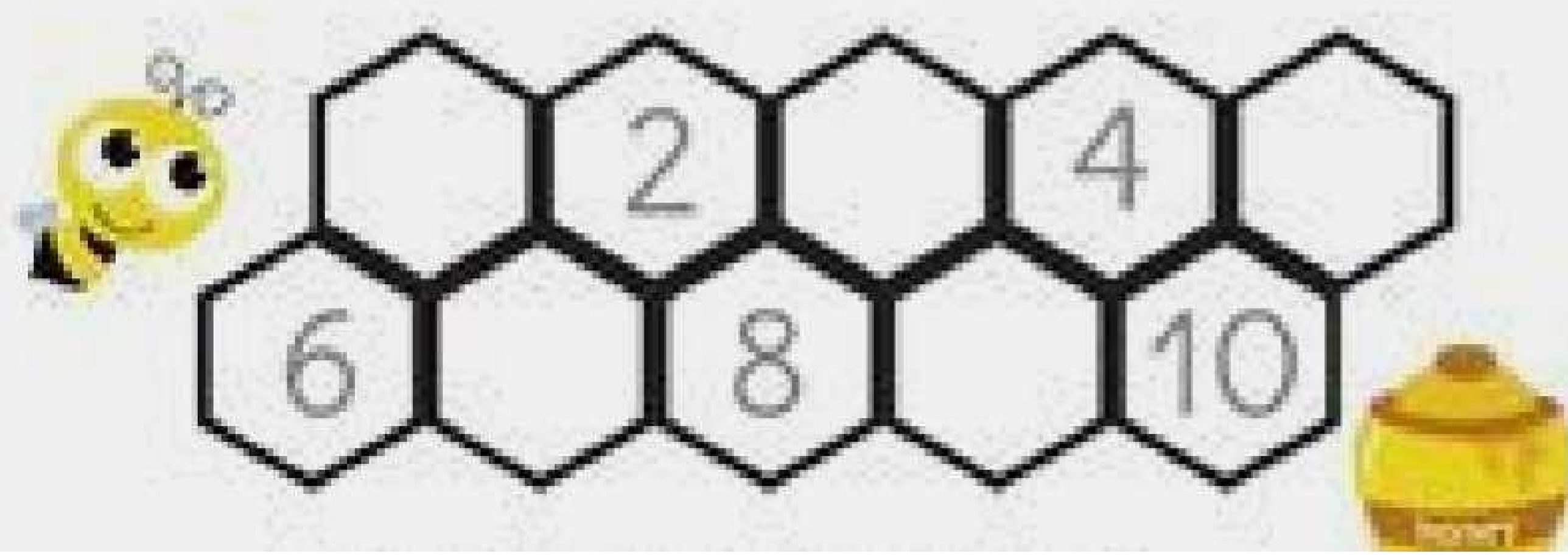

Scanned by TapScanner

Cenny miód

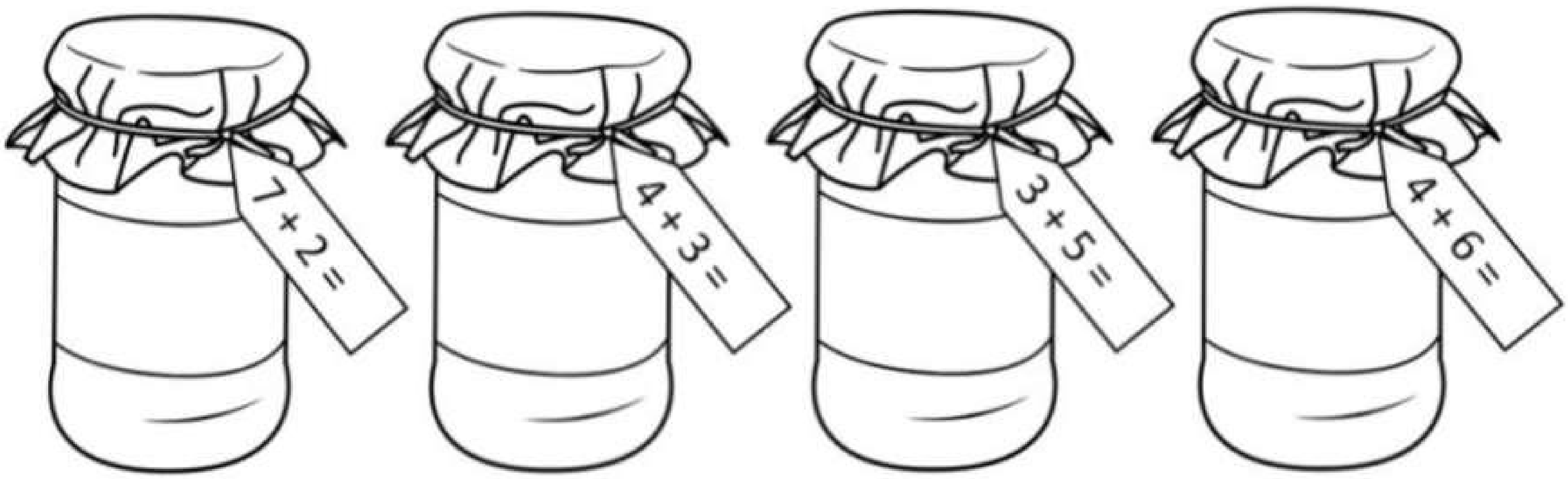

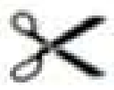

Ustal ceny różnych rodzajów miodu. Miód malinowy jest najdroższy, a wielokwiatowy najtańszy. Za miód lipowy trzeba zapłacić więcej niż za akacjowy. Rozwiąż równania, by poznać cenę każdego miodu.
Wytnij i naklej odpowiednią etykietę na każdy słoik.

MIÓD AKACJOWY

MIÓD MALINOWY

MIÓD LIPOWY

MIÓD WIELOKWIATOWY

Scanned by TapScanner